| Prénom : | Date : |
|---|---|
| | |

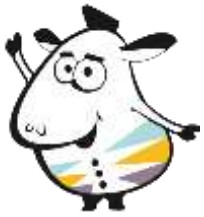

Les angles : droit, aigu, obtus

Ton ami Gus te propose de classer les angles suivants. Mets une croix dans la bonne case.

| | Aigu | Obtus | Droit |
|---|---|---|---|
| 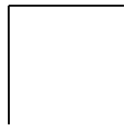 | | | |
| 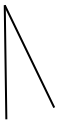 | | | |
| 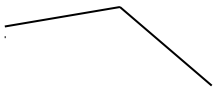 | | | |
| 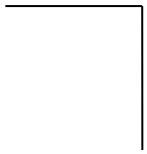 | | | |
| 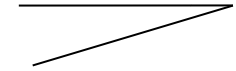 | | | |
|  | | | |


Tous droits réservés – Planetexo.fr

# CORRECTION

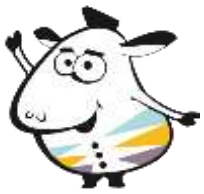

Les angles : droit, aigu, obtus

| | Aigu | Obtus | Droit |
|---|---|---|---|
| 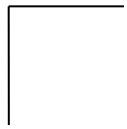 | | | X |
| 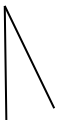 | X | | |
| 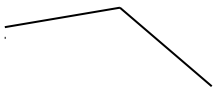 | | X | |
| 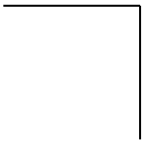 | | | X |
| 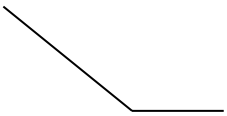 | | X | |
| 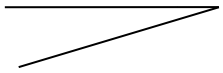 | X | | |


Tous droits réservés – Planetexo.fr